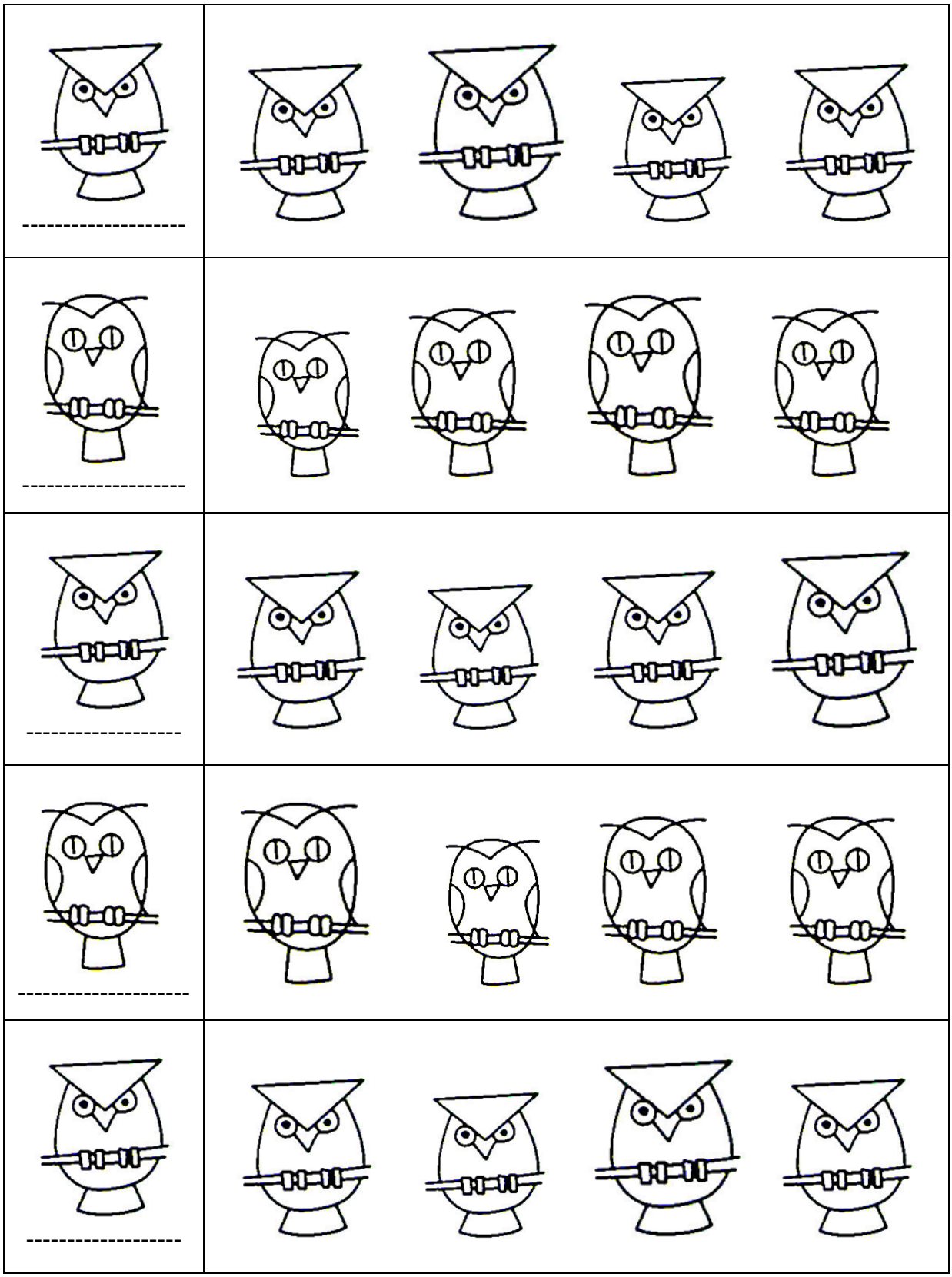

Wijs de uil aan met de streep eronder, welke uil is kleiner?