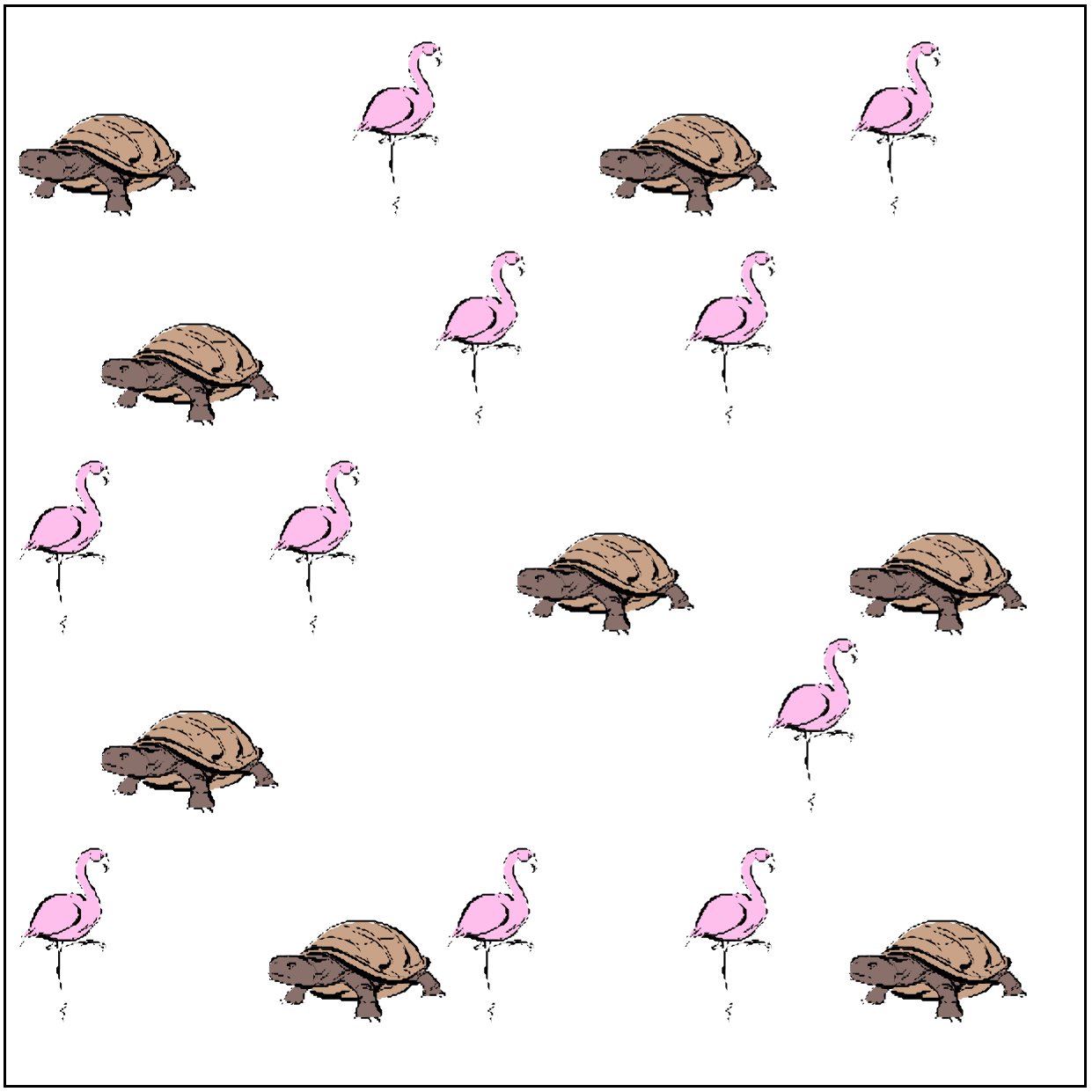

Hoeveel schilpadden en flamingo's tel je?

Schrijf hier de goede getallen op:

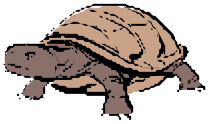 =	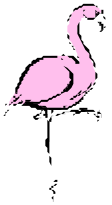 =